ŽAIDIMAS „VALENTINO DIENOS SIMBOLIAI“

1.

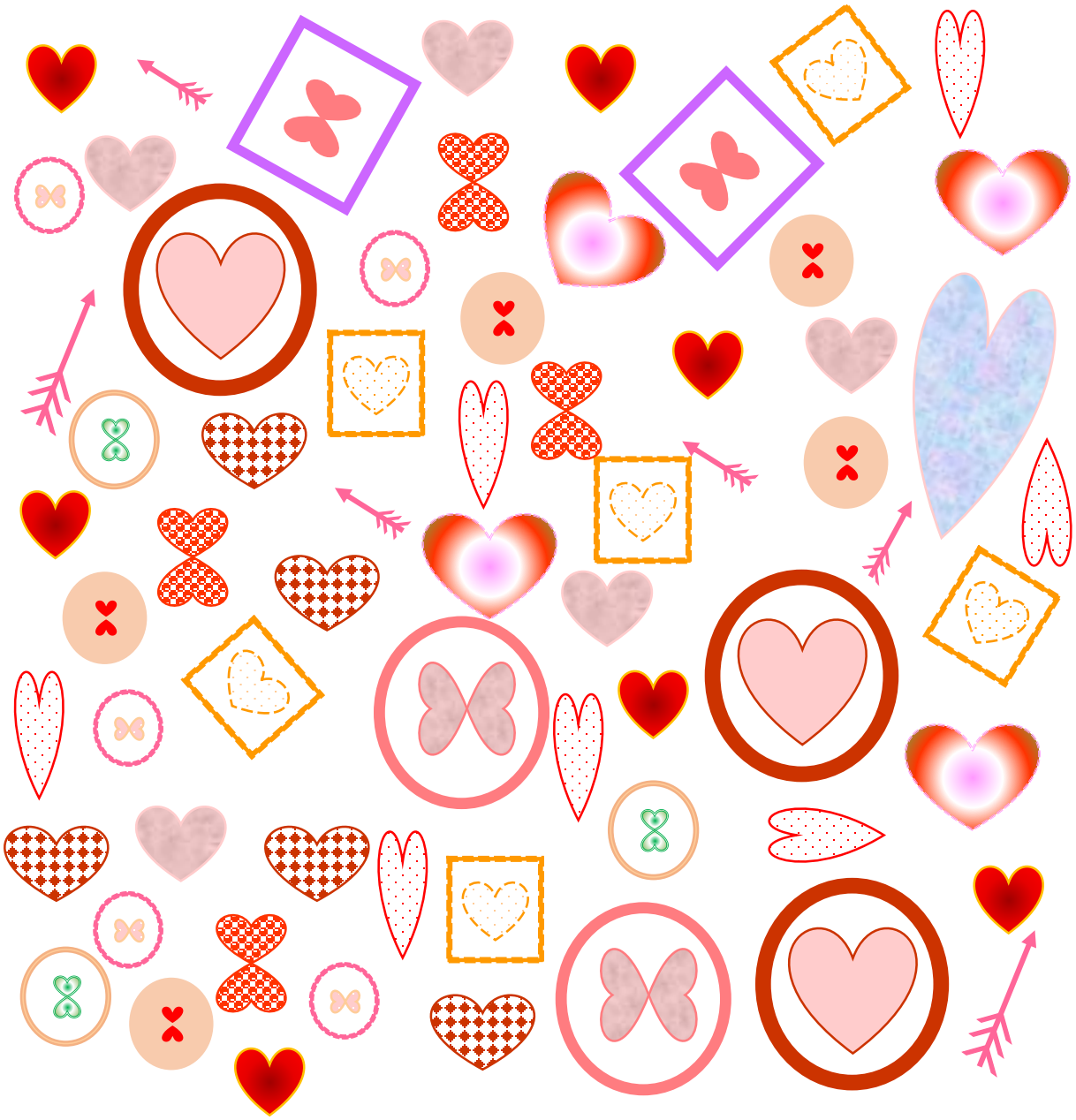

Artėja Valentino diena.
Suskaičiuok visus šios šventės simbolius.

Parengė Klaipėdos Litorinos mokyklos
surdopedagogė ekspertė SIGITA KOROLIOVĖ

2.

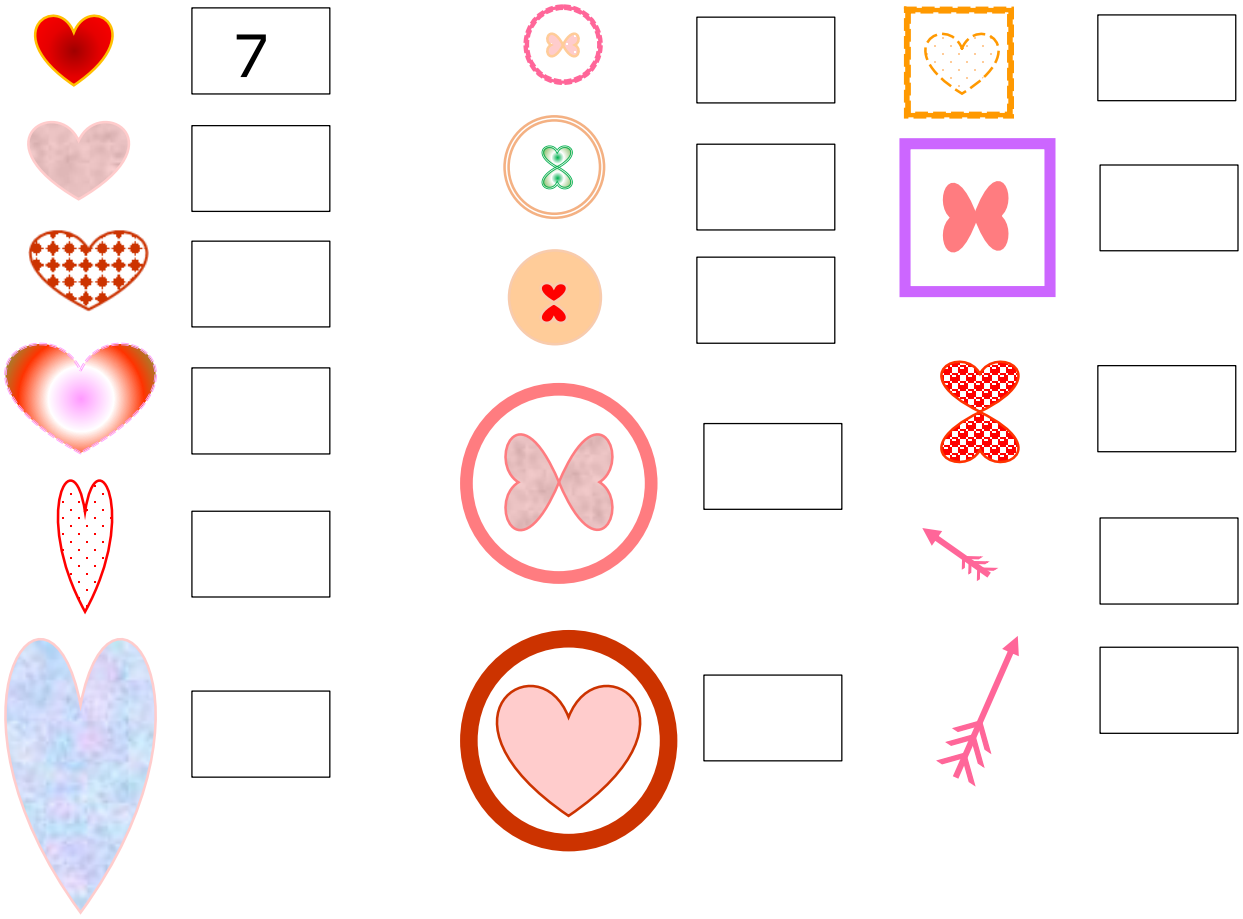

Parašyk, kiek simbolių radai.

Parengė Klaipėdos Litorinos mokyklos
surdopedagogė ekspertė SIGITA KOROLIOVĖ